Räkna siffrorna 1 till 10

namn: _____ Datum: _____ Poäng: _____

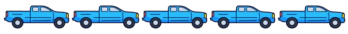	=	
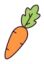	=	
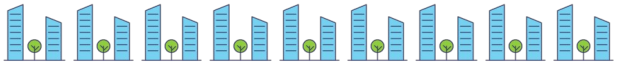	=	
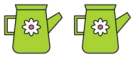	=	
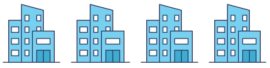	=	
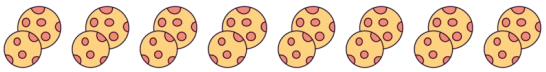	=	
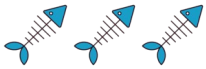	=	
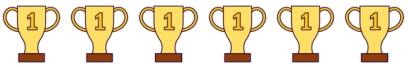	=	
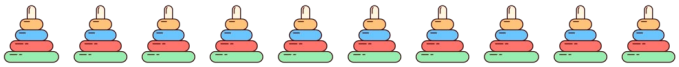	=	
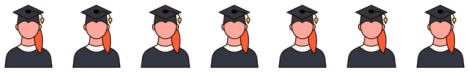	=	