# Addisjon opptil 5(bilder)

Navn: _____ Dato: _____ Poeng: _____

| | | | | |
|---|---|---|---|---|
| 1 | + | 4 | = | |
| 2 | + | 3 | = | |
| 3 | + | 2 | = | |
| 3 | + | 1 | = | |
| 3 | + | 2 | = | |
| 2 | + | 2 | = | |
| 1 | + | 4 | = | |
| 2 | + | 1 | = | |
| 3 | + | 2 | = | |
| 1 | + | 4 | = | |

# Addisjon opptil 5(bilder)

Navn: _____ Dato: _____ Poeng: _____

| | | | | |
|---|---|---|---|---|
| 1 | + | 4 | = | 5 |
| 2 | + | 3 | = | 5 |
| 3 | + | 2 | = | 5 |
| 3 | + | 1 | = | 4 |
| 3 | + | 2 | = | 5 |
| 2 | + | 2 | = | 4 |
| 1 | + | 4 | = | 5 |
| 2 | + | 1 | = | 3 |
| 3 | + | 2 | = | 5 |
| 1 | + | 4 | = | 5 |