Addisjon opptil 10(bilder)

Navn: _____ Dato: _____ Poeng: _____

6	+	2	=	
2	+	4	=	
2	+	1	=	
5	+	2	=	
1	+	3	=	
6	+	4	=	
3	+	1	=	
2	+	6	=	
5	+	3	=	
7	+	3	=	

Addisjon opptil 10(bilder)

Navn: _____ Dato: _____ Poeng: _____

6	+	2	=	8
2	+	4	=	6
2	+	1	=	3
5	+	2	=	7
1	+	3	=	4
6	+	4	=	10
3	+	1	=	4
2	+	6	=	8
5	+	3	=	8
7	+	3	=	10