Addisjon opptil 10(bilder)

Navn: _____ Dato: _____ Poeng: _____

3	+	2	=	
8	+	1	=	
2	+	4	=	
3	+	3	=	
2	+	6	=	
1	+	7	=	
1	+	8	=	
1	+	5	=	
1	+	9	=	
1	+	4	=	

Addisjon opptil 10(bilder)

Navn: _____ Dato: _____ Poeng: _____

3	+	2	=	5
8	+	1	=	9
2	+	4	=	6
3	+	3	=	6
2	+	6	=	8
1	+	7	=	8
1	+	8	=	9
1	+	5	=	6
1	+	9	=	10
1	+	4	=	5