Addisjon opptil 10(bilder)

Navn: _____ Dato: _____ Poeng: _____

7	+	1	=	
2	+	6	=	
2	+	7	=	
5	+	4	=	
1	+	7	=	
8	+	2	=	
6	+	3	=	
3	+	6	=	
5	+	1	=	
5	+	2	=	

Addisjon opptil 10(bilder)

Navn: _____ Dato: _____ Poeng: _____

7	+	1	=	8
2	+	6	=	8
2	+	7	=	9
5	+	4	=	9
1	+	7	=	8
8	+	2	=	10
6	+	3	=	9
3	+	6	=	9
5	+	1	=	6
5	+	2	=	7