# Addisjon opptil 10(bilder)

Navn: _____ Dato: _____ Poeng: _____

| | | | | |
|---|---|---|---|---|
| 5 | + | 4 | = | |
| 5 | + | 1 | = | |
| 1 | + | 3 | = | |
| 3 | + | 1 | = | |
| 6 | + | 1 | = | |
| 2 | + | 7 | = | |
| 4 | + | 5 | = | |
| 7 | + | 3 | = | |
| 6 | + | 2 | = | |
| 3 | + | 7 | = | |

Addisjon opptil 10(bilder)

Navn: _____ Dato: _____ Poeng: _____

| | | | | |
|---|---|---|---|---|
| 5 | + | 4 | = | 9 |
| 5 | + | 1 | = | 6 |
| 1 | + | 3 | = | 4 |
| 3 | + | 1 | = | 4 |
| 6 | + | 1 | = | 7 |
| 2 | + | 7 | = | 9 |
| 4 | + | 5 | = | 9 |
| 7 | + | 3 | = | 10 |
| 6 | + | 2 | = | 8 |
| 3 | + | 7 | = | 10 |