Addisjon opptil 10(bilder)

Navn: _____ Dato: _____ Poeng: _____

1	+	9	=	
3	+	5	=	
5	+	5	=	
2	+	2	=	
4	+	6	=	
5	+	4	=	
2	+	1	=	
2	+	7	=	
3	+	3	=	
5	+	3	=	

Addisjon opptil 10(bilder)

Navn: _____ Dato: _____ Poeng: _____

1	+	9	=	10
3	+	5	=	8
5	+	5	=	10
2	+	2	=	4
4	+	6	=	10
5	+	4	=	9
2	+	1	=	3
2	+	7	=	9
3	+	3	=	6
5	+	3	=	8