Addisjon opptil 10(bilder)

Navn: _____ Dato: _____ Poeng: _____

1	+	5	=	
1	+	2	=	
6	+	3	=	
3	+	4	=	
2	+	5	=	
2	+	1	=	
5	+	3	=	
4	+	2	=	
1	+	6	=	
1	+	1	=	

Addisjon opptil 10(bilder)

Navn: _____ Dato: _____ Poeng: _____

1	+	5	=	6
1	+	2	=	3
6	+	3	=	9
3	+	4	=	7
2	+	5	=	7
2	+	1	=	3
5	+	3	=	8
4	+	2	=	6
1	+	6	=	7
1	+	1	=	2