# Numeroiden laskeminen 1-5

Nimi: _____ Päivämäärä: _____ Pisteet: ____

| | | |
|---|---|---|
| 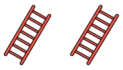 | = | |
| 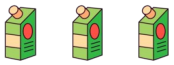 | = | |
| 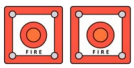 | = | |
| 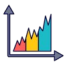 | = | |
| 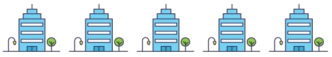 | = | |
| 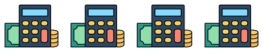 | = | |
| 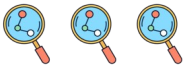 | = | |
| 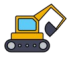 | = | |
| 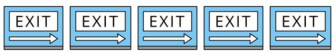 | = | |
| 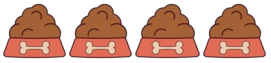 | = | |