Lisäys enintään 10(kuvia)

Nimi: _____ Päivämäärä: _____ Pisteet: _____

1	+	3	=	
8	+	2	=	
6	+	1	=	
2	+	2	=	
2	+	7	=	
6	+	4	=	
4	+	5	=	
3	+	5	=	
4	+	2	=	
5	+	1	=	

Lisäys enintään 10(kuvia)

Nimi: _____ Päivämäärä: _____ Pisteet: _____

1	+	3	=	4
8	+	2	=	10
6	+	1	=	7
2	+	2	=	4
2	+	7	=	9
6	+	4	=	10
4	+	5	=	9
3	+	5	=	8
4	+	2	=	6
5	+	1	=	6