Lisäys enintään 10(kuvia)

Nimi: _____ Päivämäärä: _____ Pisteet: _____

5	+	3	=	
3	+	5	=	
2	+	7	=	
1	+	7	=	
4	+	3	=	
6	+	3	=	
9	+	1	=	
2	+	4	=	
1	+	3	=	
7	+	1	=	

Lisäys enintään 10(kuvia)

Nimi: _____ Päivämäärä: _____ Pisteet: _____

5	+	3	=	8
3	+	5	=	8
2	+	7	=	9
1	+	7	=	8
4	+	3	=	7
6	+	3	=	9
9	+	1	=	10
2	+	4	=	6
1	+	3	=	4
7	+	1	=	8