Lisäys enintään 10(kuvia)

Nimi: _____ Päivämäärä: _____ Pisteet: _____

3	+	7	=	
3	+	3	=	
1	+	2	=	
2	+	5	=	
6	+	4	=	
1	+	6	=	
8	+	2	=	
4	+	4	=	
3	+	5	=	
5	+	5	=	

Lisäys enintään 10(kuvia)

Nimi: _____ Päivämäärä: _____ Pisteet: _____

3	+	7	=	10
3	+	3	=	6
1	+	2	=	3
2	+	5	=	7
6	+	4	=	10
1	+	6	=	7
8	+	2	=	10
4	+	4	=	8
3	+	5	=	8
5	+	5	=	10