Lisäys enintään 10(kuvia)

Nimi: _____ Päivämäärä: _____ Pisteet: _____

1	+	5	=	
4	+	6	=	
4	+	2	=	
2	+	1	=	
6	+	4	=	
3	+	2	=	
1	+	4	=	
1	+	6	=	
2	+	4	=	
1	+	2	=	

Lisäys enintään 10(kuvia)

Nimi: _____ Päivämäärä: _____ Pisteet: _____

1	+	5	=	6
4	+	6	=	10
4	+	2	=	6
2	+	1	=	3
6	+	4	=	10
3	+	2	=	5
1	+	4	=	5
1	+	6	=	7
2	+	4	=	6
1	+	2	=	3