Lisäys enintään 10(kuvia)

Nimi: _____ Päivämäärä: _____ Pisteet: _____

3	+	4	=	
1	+	8	=	
3	+	2	=	
6	+	3	=	
2	+	6	=	
1	+	5	=	
8	+	1	=	
2	+	8	=	
7	+	2	=	
2	+	7	=	

Lisäys enintään 10(kuvia)

Nimi: _____ Päivämäärä: _____ Pisteet: _____

3	+	4	=	7
1	+	8	=	9
3	+	2	=	5
6	+	3	=	9
2	+	6	=	8
1	+	5	=	6
8	+	1	=	9
2	+	8	=	10
7	+	2	=	9
2	+	7	=	9