Lisäys enintään 10(kuvia)

Nimi: _____ Päivämäärä: _____ Pisteet: _____

4	+	4	=	
3	+	1	=	
3	+	7	=	
4	+	1	=	
8	+	1	=	
1	+	8	=	
3	+	2	=	
2	+	8	=	
2	+	7	=	
9	+	1	=	

Lisäys enintään 10(kuvia)

Nimi: _____ Päivämäärä: _____ Pisteet: _____

4	+	4	=	8
3	+	1	=	4
3	+	7	=	10
4	+	1	=	5
8	+	1	=	9
1	+	8	=	9
3	+	2	=	5
2	+	8	=	10
2	+	7	=	9
9	+	1	=	10