Lisäys enintään 10(kuvia)

Nimi: _____ Päivämäärä: _____ Pisteet: _____

6	+	1	=	
7	+	2	=	
9	+	1	=	
4	+	2	=	
1	+	1	=	
6	+	3	=	
1	+	5	=	
1	+	3	=	
6	+	4	=	
3	+	2	=	

Lisäys enintään 10(kuvia)

Nimi: _____ Päivämäärä: _____ Pisteet: _____

6	+	1	=	7
7	+	2	=	9
9	+	1	=	10
4	+	2	=	6
1	+	1	=	2
6	+	3	=	9
1	+	5	=	6
1	+	3	=	4
6	+	4	=	10
3	+	2	=	5