Lisäys enintään 10(kuvia)

Nimi: _____ Päivämäärä: _____ Pisteet: _____

3	+	3	=	
6	+	2	=	
6	+	1	=	
4	+	5	=	
9	+	1	=	
3	+	1	=	
6	+	4	=	
2	+	1	=	
2	+	2	=	
1	+	5	=	

Lisäys enintään 10(kuvia)

Nimi: _____ Päivämäärä: _____ Pisteet: _____

3	+	3	=	6
6	+	2	=	8
6	+	1	=	7
4	+	5	=	9
9	+	1	=	10
3	+	1	=	4
6	+	4	=	10
2	+	1	=	3
2	+	2	=	4
1	+	5	=	6