Contar números del 1 al 5

Nombre: _____ Fecha: _____ Puntuación: _____

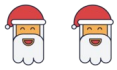	=	
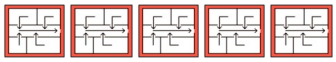	=	
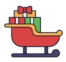	=	
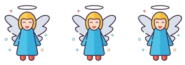	=	
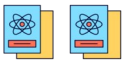	=	
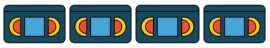	=	
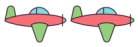	=	
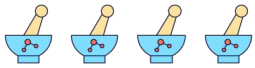	=	
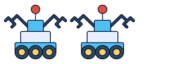	=	
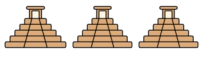	=	