Suma hasta 5(fotos)

Nombre: _____ Fecha: _____ Puntuación: _____

3	+	1	=	
1	+	1	=	
1	+	3	=	
2	+	2	=	
1	+	3	=	
1	+	2	=	
3	+	1	=	
2	+	3	=	
1	+	3	=	
1	+	4	=	

Suma hasta 5(fotos)

Nombre: _____ Fecha: _____ Puntuación: _____

3	+	1	=	4
1	+	1	=	2
1	+	3	=	4
2	+	2	=	4
1	+	3	=	4
1	+	2	=	3
3	+	1	=	4
2	+	3	=	5
1	+	3	=	4
1	+	4	=	5