Suma hasta 10(fotos)

Nombre: _____ Fecha: _____ Puntuación: _____

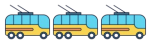 3	+	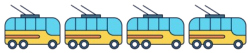 4	=	
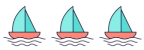 3	+	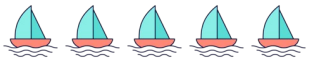 5	=	
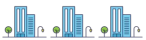 3	+	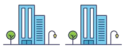 2	=	
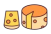 1	+	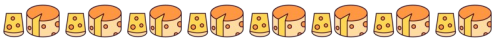 8	=	
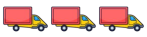 3	+	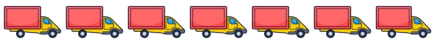 7	=	
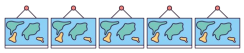 5	+	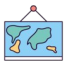 1	=	
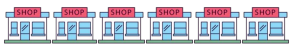 6	+	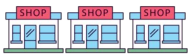 3	=	
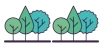 2	+	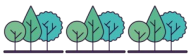 3	=	
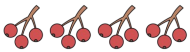 4	+	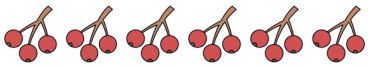 6	=	
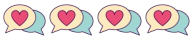 4	+	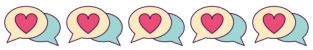 5	=	

Suma hasta 10(fotos)

Nombre: _____ Fecha: _____ Puntuación: _____

3	+	4	=	7
3	+	5	=	8
3	+	2	=	5
1	+	8	=	9
3	+	7	=	10
5	+	1	=	6
6	+	3	=	9
2	+	3	=	5
4	+	6	=	10
4	+	5	=	9